technische universität
dortmund

Klausurdeckblatt

Matrikel – Nr.:

Bitte tragen Sie ihre Matrikelnummer und ihren Namen in die dafür vorgesehenen Felder ein. Bitte in deutlicher Handschrift mit einem schwarzen Stift (nicht Bleistift)
Das Feld mit dem **Barcode ist unbedingt frei zu lassen.**
Danke.

Vorname:
Nachname:

FACHPRÜFUNG

Fakultät Maschinenbau
Fachbereich Maschinenelemente
Prof. Dr.-Ing. B. Künne

MASCHINENELEMENTE I

25. August 2009 - 09:00 bis 10:30 Uhr (90 Minuten)

Umfang: Σ = 60 Punkte
Die Klausur ist bestanden, wenn mindestens 24 Punkte erreicht wurden.

Hinweise zur Bearbeitung:
Alle Blätter sind mit dem Namen und der Matrikel-Nr. zu beschriften. Bei fehlender Beschriftung werden die Aufgaben ggf. nicht bewertet. Alle Aufgaben sind auf den Aufgabenblättern zu bearbeiten. Ein Auftrennen der Blattbindungen ist untersagt. Für eventuelle Nebenrechnungen und Skizzen dürfen die Rückseiten verwendet werden. Zusätzliche Blätter sind zudem beim Aufsichtspersonal erhältlich.

Bitte schreiben Sie das Ergebnis der Berechnungen in das vorgesehene Lösungskästchen, zusätzlich muss der Lösungsweg nachvollziehbar sein; das Ergebnis alleine ist nicht ausreichend. Die Konstruktionsaufgabe ist freihändig mit einem Bleistift zu lösen.

Zugelassene Hilfsmittel: Keine (außer Taschenrechner, Schreib- und Zeichenwerkzeug)

Bewertung: (Nicht vom Bearbeiter auszufüllen)

E GG	E VE	E AW	E WN	Σ
Pmax 30	Pmax 6	Pmax 15	Pmax 9	Pmax 60

Name:	Matr.-Nr.:

Aufgabe E GG 1 (Lagergestaltung)

Teilaufgabe	E-GG 1	E-GG 2	Σ
max. Punktzahl	10	20	**30**
erreichte Punktzahl			

Eine Antriebswelle ist mittels **Fest-Los-Lagerung** in einem **Schweißgehäuse** gelagert. Diese ist auf dem beigefügten Blatt mit folgenden Gestaltungskriterien darzustellen:

- der Antrieb erfolgt rechts über ein Wellenende mit Passfeder
- die verwendeten Dichtungen sind zu kennzeichnen
- beide Lager müssen zu Wartungszwecken von außen zugänglich sein
- das Getriebe ist ölgeschmiert – Öl darf am offenen Wellenende nicht austreten
- Zahnrad und Mittellinie sind vorgegeben, für eine ausreichende Befestigung des Zahnrades muss gesorgt werden
- geeignete Wälzlager sind zu verwenden
- Schrauben müssen **nicht** explizit dargestellt werden, sondern können als Mittellinien angedeutet werden
- eine Prinzipskizze findet sich unten
- auf die Darstellung eines kompletten *Schweißgehäuses* ist zu verzichten, lediglich für die Lagergestaltung/Lagerfestlegung erforderliche Wandteile sind zu zeichnen
- aus rotationssymmetrischen Gründen ist es ausreichend, nur den entsprechenden Teil der Welle zu zeichnen, der bereits auf dem beiliegenden Blatt angedeutet ist

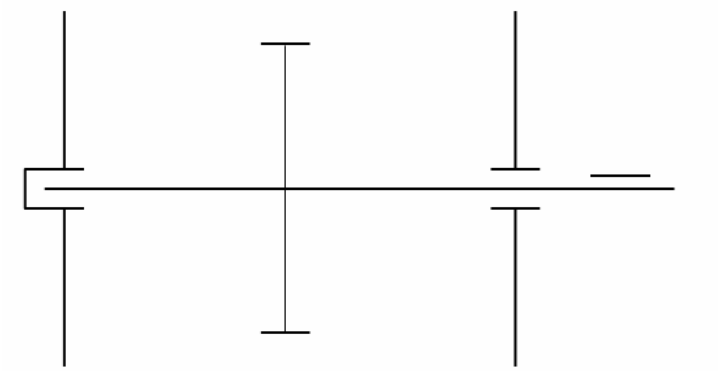

Name:	Matr.-Nr.:

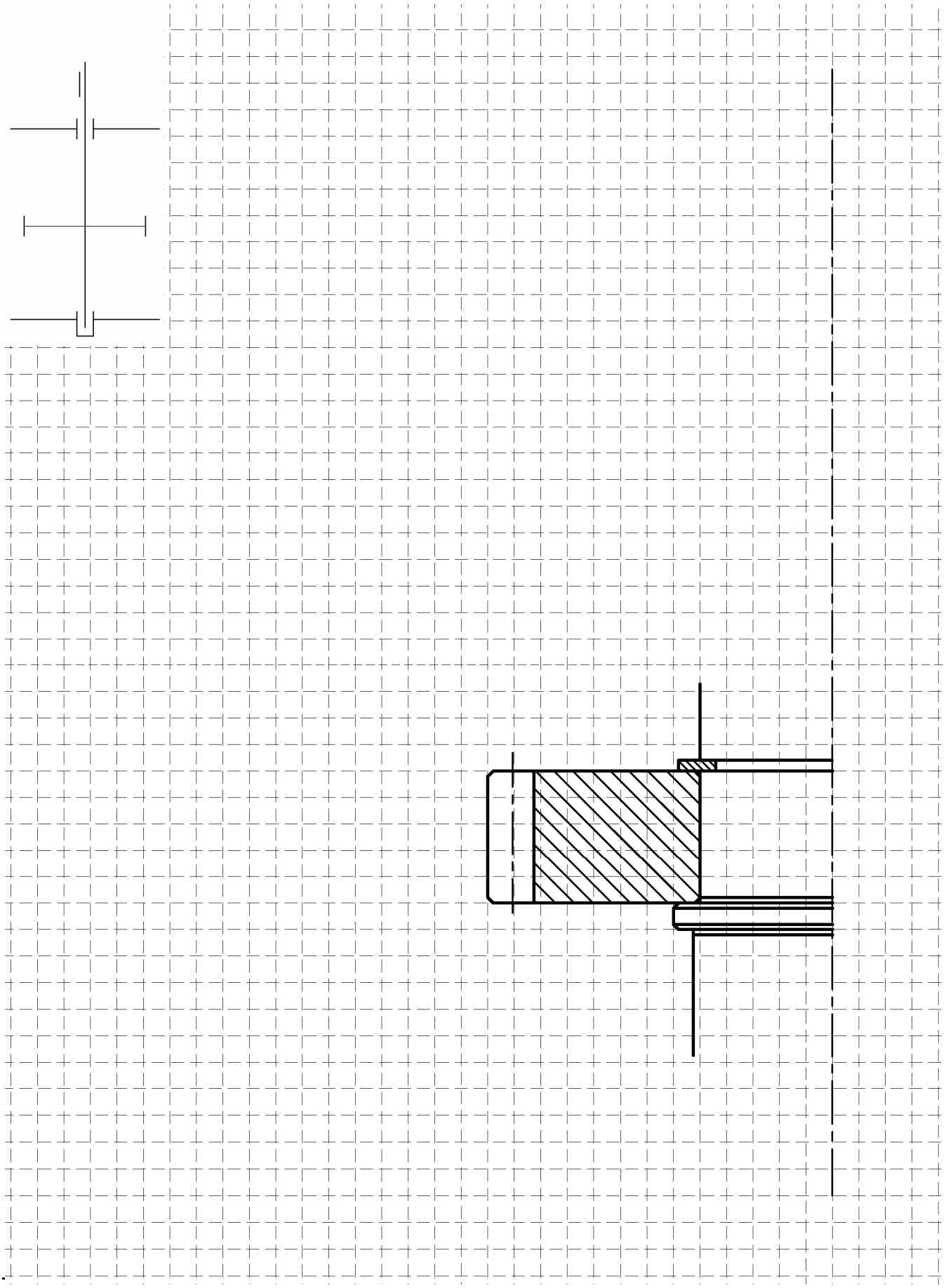

Name:	Matr.-Nr.:

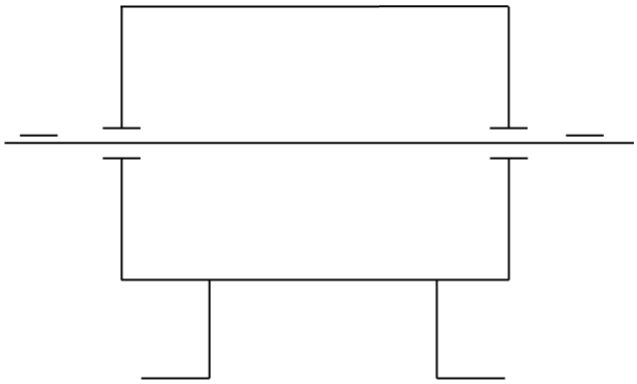

Aufgabe E GG 2 (Gehäusegestaltung)

Zu konstruieren ist das **Gussgehäuse** einer Getriebewelle. Der Antrieb erfolgt mittels eines E-Motors über eine Passfederverbindung am linken Wellenende, der Ausgang am rechten Ende der Welle ist ebenfalls mit einer Passfederverbindung zum anzutreibenden Aggregat zu versehen.

Anforderungen:

- eine **Trag-Stütz-Lagerung** in **O-Anordnung** soll gestaltet werden
- Dichtungen sind **nicht** erforderlich
- der Kraftfluss der Lager ist in der Zeichnung anzudeuten
- bei der Darstellung der Schrauben ist die Andeutung der Mittellinien ausreichend
- die verwendeten Dichtungen sind zu kennzeichnen
- die obere und untere Hälfte der gesamten Konstruktion sind zu zeichnen, Halbdarstellung ist **nicht** zulässig
- das Gehäuse ist mit Füßen zu versehen, die mit einem Fundament in der Maschinenhalle verbunden werden

Die Welle und Lager sind auf dem nachfolgenden Blatt bereits angedeutet

technische universität dortmund Fakultät Maschinenbau Maschinenelemente Prof. Dr.-Ing. B. Künne	**Maschinenelemente I** Fachprüfung	Kl. EI 09.08 GG **Blatt 4 v. 4** Name: Künne/Mitarbeiter

Name:	Matr.-Nr.:

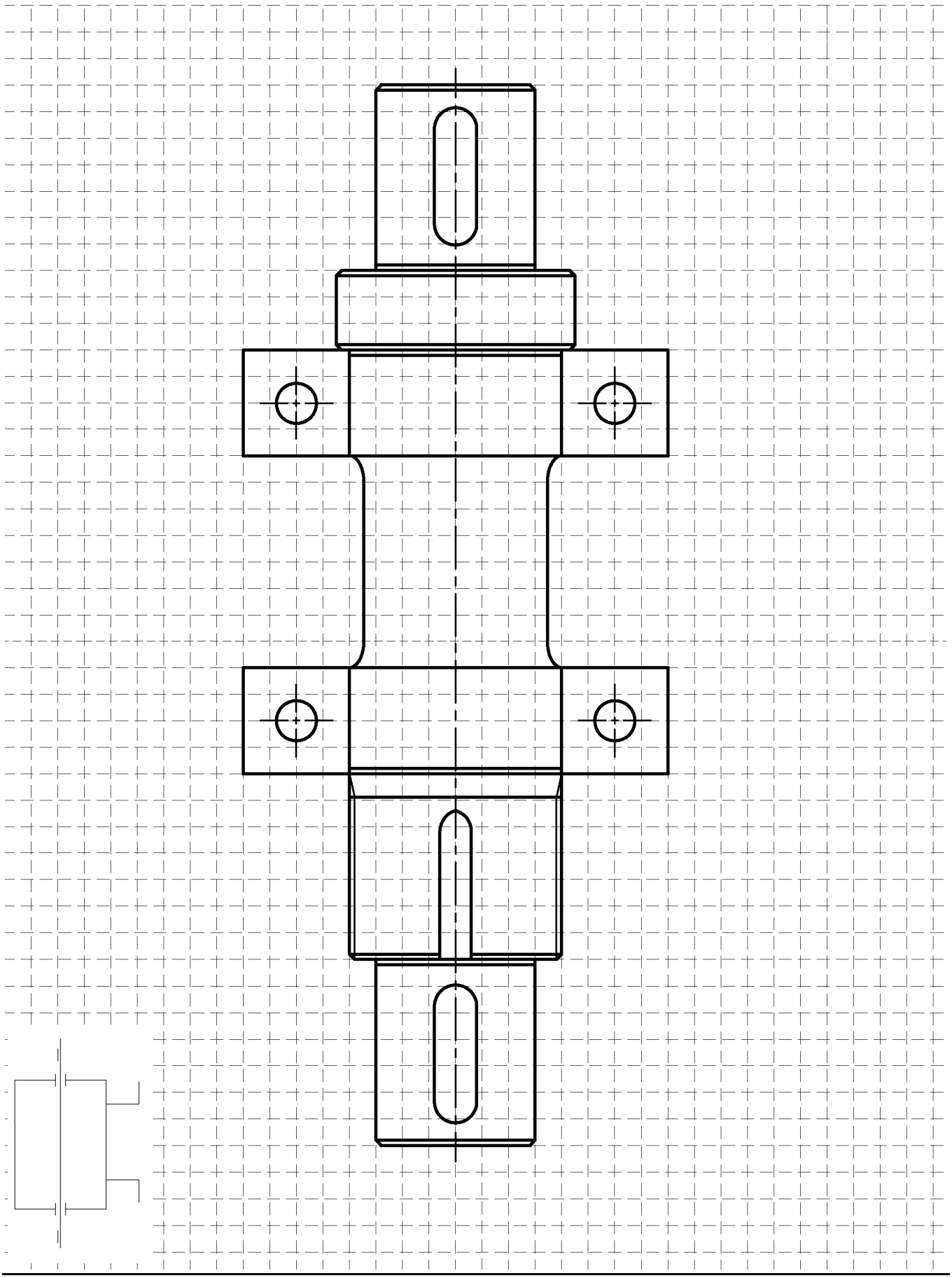

Name:	Matr.-Nr.:

Aufgabe E VE 1 (Versagekriterien)

Teilaufgabe	E-VE 1	E-VE 2	**Σ**
max. Punktzahl	3	3	**6**
erreichte Punktzahl			

Ein Bauteil weist eine raue Bruchfläche auf, die unter einem Winkel von 45° zur Mittelachse verläuft. Wie ist dieser Schaden entstanden (Belastung, Zeitraum der Entstehung)? Wie heißt dieser Bruch?

Name:	Matr.-Nr.:

Aufgabe E VE 2 (Versagekriterien)

Gegeben ist die folgende Tabelle. Welche Belastungsart ist dargestellt? Welche Kräfte, Spannungen und Momente wirken dort jeweils? Tragen Sie die Formel der zugehörigen Spannung ein.

	Belastungsart	**wirkende Kräfte, Momente und Spannungen**	**Formel für die Spannung**
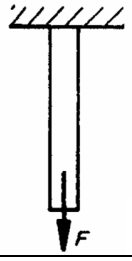			
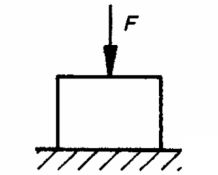			
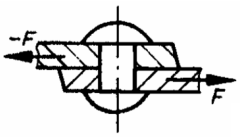			
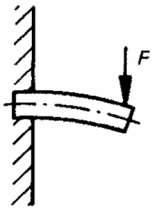			
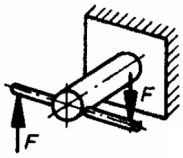			

Name:	Matr.-Nr.:

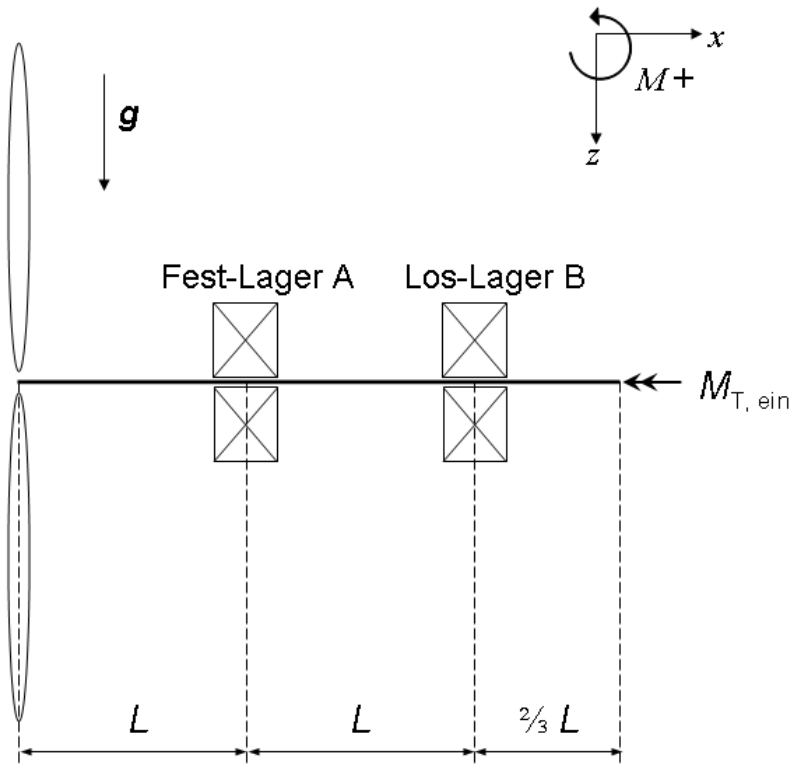

Aufgabe E AW 1 (Achsen und Wellen)

Teilaufgabe	E-AW 1	E-AW 2	Σ
max. Punktzahl	9	6	**15**
erreichte Punktzahl			

Für die Welle eines Propellers sind die Schnittlastenverläufe zu bestimmen. Die Welle wird mittels eines Elektromotors (P, n s. unten) angetrieben. Der Propeller hat eine Masse m_P (s. unten) und bewirkt eine axiale Schubkraft F_S zentrisch auf die Welle.

Die Welle ist mit einer **Fest-Los-Lagerung** versehen, siehe Skizze. Ihr Eigengewicht kann vernachlässigt werden. Der Propeller ist symmetrisch und ausgewuchtet; es treten keine Störkräfte auf. Die Reibung in den Lagern sowie die Luftreibung kann vernachlässigt werden.

Folgende Daten sind gegeben:

Antriebsleistung P des E-Motors	P	= 2 kW
Drehzahl n der Welle	n	= 1500 U/min
Masse m_P des Propellerrades	m_P	= 10 kg
axiale Schubkraft F_S	F_S	= 150 N
Erdbeschleunigung g	g	= 9,81 m/s².
Länge	L	= 100 mm

Name:	Matr.-Nr.:

a) Berechnen Sie das Eingangsmoment $M_{T,\ ein}$ und die auf die Welle durch das Gewicht m_P des Propellers wirkende Kraft $F_{P,z}$.

b) Bestimmen Sie die Kräfte in den Lagern A und B.

c) Berechnen Sie das maximale Biegemoment.

d) Tragen Sie qualitativ (ohne Zahlenwerte) die Verläufe von Torsions- und Biegemoment sowie die Verläufe der angreifenden Quer- und Axialkräfte in das beiliegende Diagramm ein.

Name:	Matr.-Nr.:

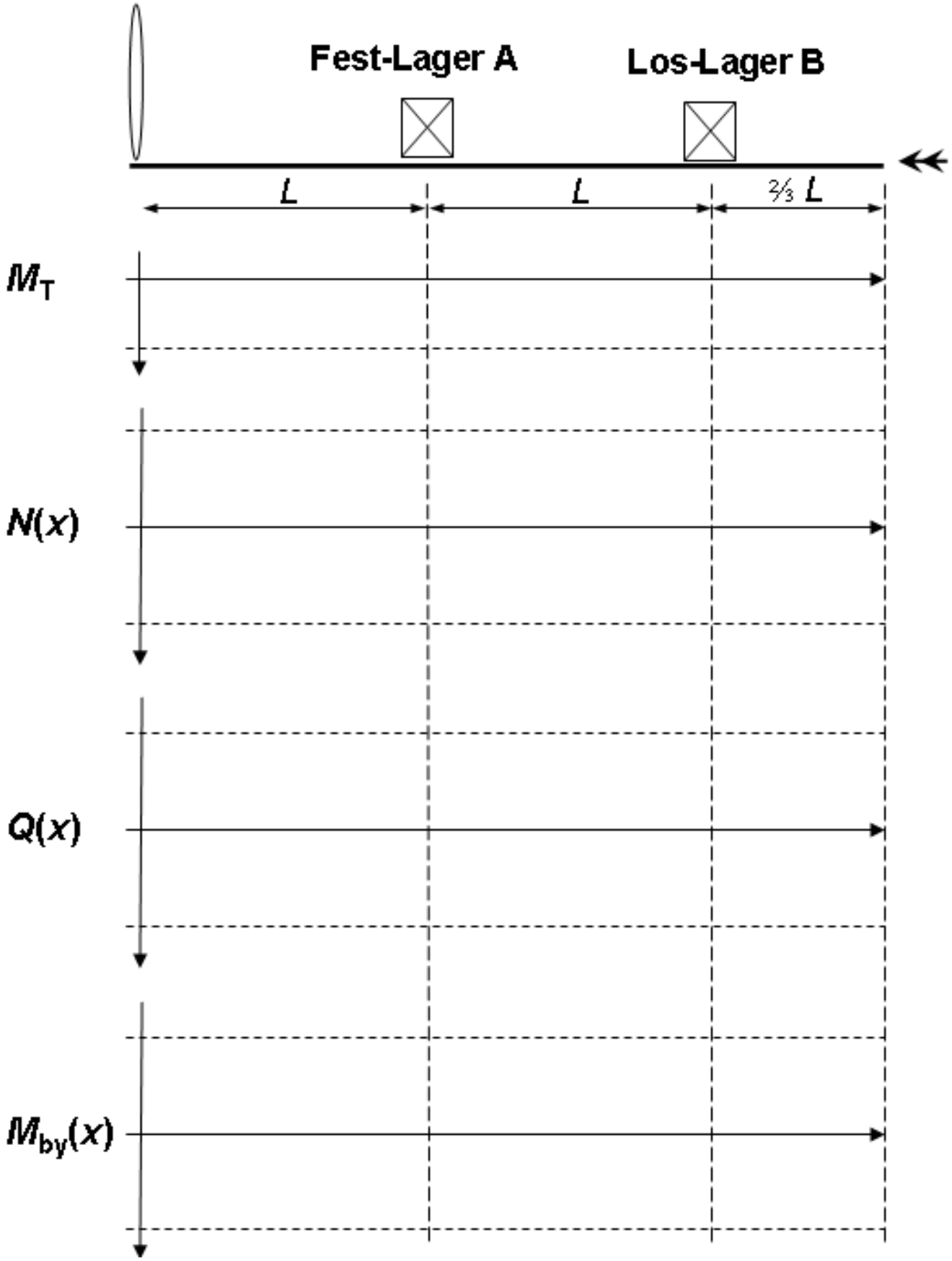

Name:	Matr.-Nr.:

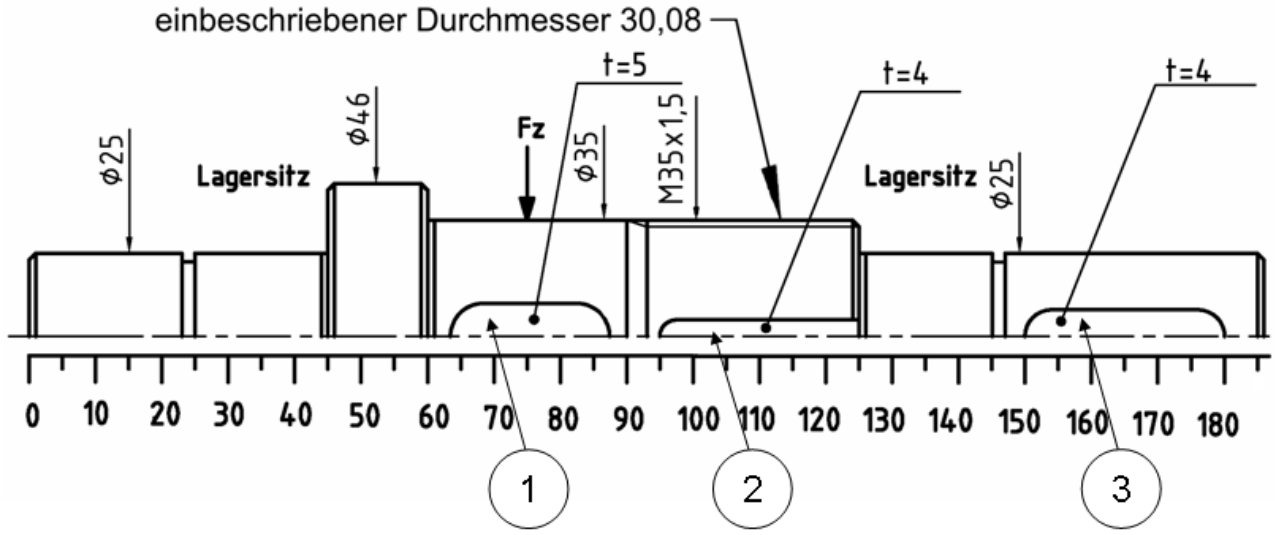

Aufgabe E AW 2 (Achsen und Wellen)

Die oben dargestellte Welle aus **25MoCr4** wird mit einer Kraft F_z belastet. Die Abmessungen der Welle sind der Zeichnung zu entnehmen. Folgende Daten sind weiterhin bekannt:

	Stelle 1	Stelle 2
Torsionsmoment T	20 Nm	20 Nm
Biegemoment M_b	24 Nm	16 Nm

Die Oberflächenqualität der Welle kann der folgenden Tabelle entnommen werden:

	Oberflächenrauheit R_z [µm]
Gewinde	25
Nut für Sicherungsring	25
Nut für Sicherungsblech	25
Lagersitze	6,3
Wellenabsatz mit Passfeder Stelle 1	25
Wellenabsatz mit Passfeder Stelle 3	25

a) Welche der gekennzeichneten Stellen ist unter Berücksichtigung der Belastungen und der Wellengestaltung eher bruchgefährdet? Begründen Sie Ihre Antwort ausführlich.

b) Führen Sie den Spannungsnachweis an Stelle 3 mit einer Sicherheit $S = 3$ durch. Die Rechenschritte sind anzugeben; gewählte Werte sind in den beiliegenden Diagrammen zu markieren.

technische universität dortmund Fakultät Maschinenbau Maschinenelemente Prof. Dr.-Ing. B. Künne	**Maschinenelemente I** Fachprüfung	Kl. EI 09.08 AW **Blatt 5 v.6** Name: Künne/Mitarbeiter

Name:	Matr.-Nr.:

$$\sigma_v = \sqrt{\left(\sigma_z + \sigma_b\right)^2 + 3 \cdot \left(\alpha_0 \cdot \left(\tau_t + \tau_s\right)\right)^2}$$

$$\alpha_0 = \frac{\sigma_{b\,w}}{1{,}73 \cdot \tau_{t\,sch}}$$

$$\sigma_{zul} = \frac{b_G \cdot b_O \cdot \sigma_{b\,grenz}}{\beta_k \cdot S}$$

Werkstoff	R_m [N/mm²]	$\sigma_{z\,sch}$ [N/mm²]	$\sigma_{z\,w}$ [N/mm²]	$\sigma_{b\,sch}$ [N/mm²]	$\sigma_{b\,w}$ [N/mm²]	$\tau_{t\,sch}$ [N/mm²]	$\tau_{t\,w}$ [N/mm²]
Allgemeine Baustähle:							
St 37	340	240	175	340	**200**	170	140
St 42	410	260	190	360	**220**	180	150
St 50	490	300	230	420	**260**	210	180
St 60	570	340	270	470	**300**	230	210
St 70	670	370	320	520	**340**	260	240
Einsatzstähle							
Ck15	740	300	270	420	**300**	210	180
15Cr3	760	400	320	560	**350**	280	210
16MnCr5, 25MoCr4	880	600	400	780	**450**	430	270
15CrNi6	960	650	500	900	**550**	450	300
20MnCr5	1080	700	540	980	**600**	490	340
18CrNi8, 17CrNiMo8	1250	800	580	1060	**650**	550	410

Kerbenform		**Kerbfaktor β_k**
Welle glatt, poliert		1
Passfedernut, mit Fingerfräser gefertigt	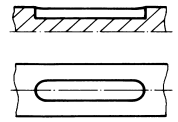	2
Passfedernut, mit Scheibenfräser gefertigt	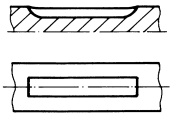	2
Rundkerbe, r/d = 0,1	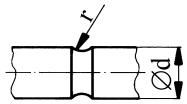	2
Presssitz, Nabe steif	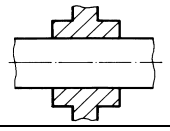	2
Presssitz, Nabe nachgiebig („entlastet“)	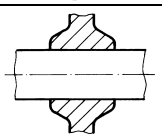	1,6
Sicherungsringnut	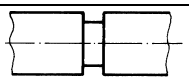	3

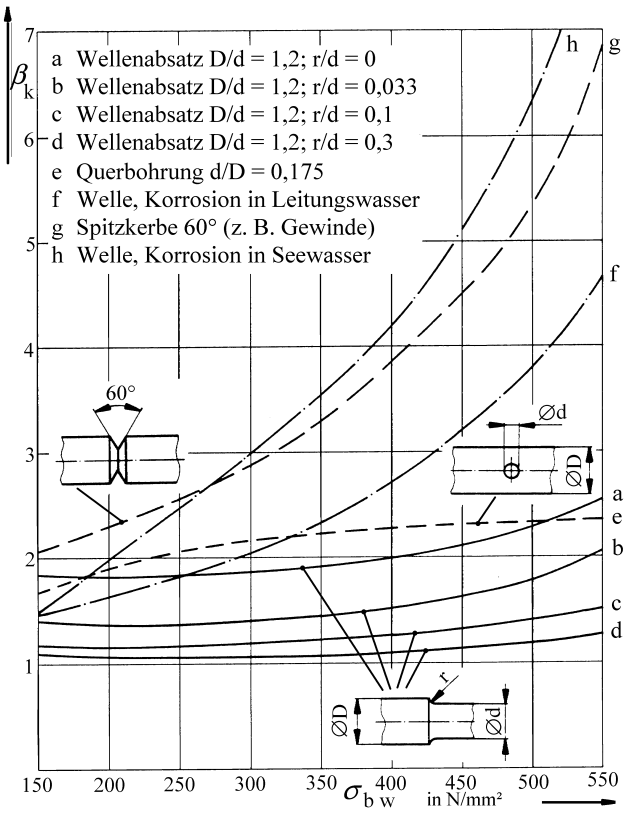

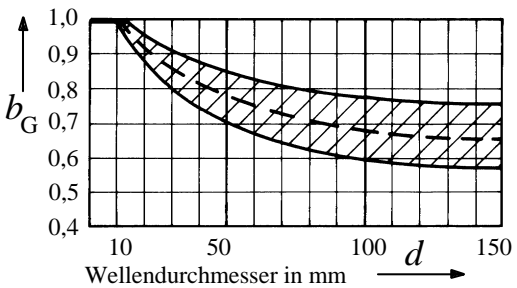

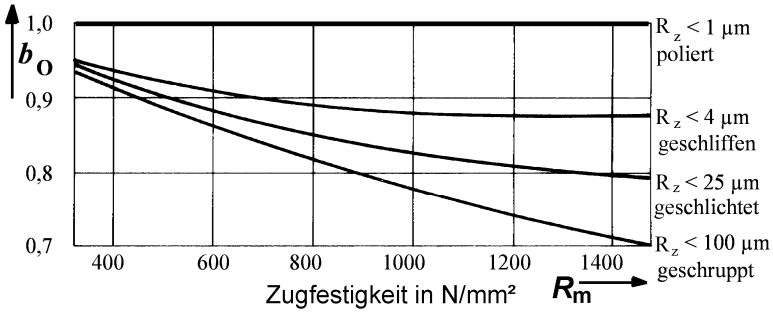

Name:	Matr.-Nr.:

Name:	Matr.-Nr.:

Aufgabe E WN 1 (Welle-Nabe-Verbindung)

Teilaufgabe	E-WN 1	E-WN 2	E-WN 3	**Σ**
max. Punktzahl	3	4	2	**9**
erreichte Punktzahl				

a) Was wird unter Passungsrost verstanden?

b) Nennen Sie zwei Welle-Nabe-Verbindungen, bei denen Passungsrost entstehen kann. Welche Bedingungen sind bei der jeweiligen Verbindung für die Entstehung des Passungsrostes verantwortlich?

1. Welle-Nabe-Verbindung

2. Welle-Nabe-Verbindung

Name:	Matr.-Nr.:

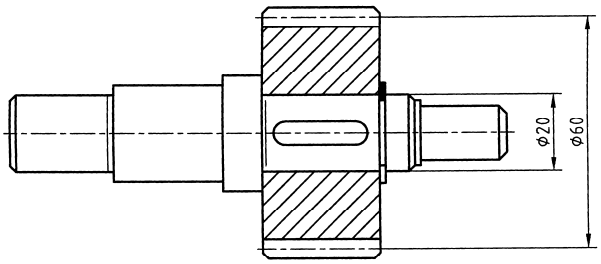

Aufgabe E WN 2 (Passfederverbindung)

Für die in der Skizze dargestellte Passfederverbindung haben Berechnungen eine Gesamtlänge von 16 mm ergeben. Die zulässige Flächenpressung beträgt 75 N/mm².

Abmessungen der Paßfedern nach DIN 6885 Teil 1 (Auswahl)

für Wellen-ϕ d_1 über / bis	10 / 12	12 / 17	17 / 22	22 / 30	30 / 38	38 / 44	44 / 50	50 / 58	58 / 65	65 / 75	75 / 85	85 / 95
Paßfeder- querschnitt b	4	5	6	8	10	12	14	16	18	20	22	25
h	4	5	6	7	8	8	9	10	11	12	14	14
Wellennut-tiefe t_1	2,5	3	3,5	4	5	5	5,5	6	7	7,5	9	9
Nabennuttiefe, mit Übermaß t_2	1,2	1,7	2,2	2,4	2,4	2,4	2,9	3,4	3,4	3,9	4,4	4,4
mit Rücken-spiel t_2	1,8	2,3	2,8	3,3	3,3	3,3	3,8	4,3	4,4	4,9	5,4	5,4
Schrägung od. Rundung r_1 max.	0,25	0,4	0,4	0,4	0,6	0,6	0,6	0,6	0,6	0,8	0,8	0,8
r_2 max.	0,16	0,25	0,25	0,25	0,4	0,4	0,4	0,4	0,4	0,6	0,6	0,6
Bohrungen: d. Paßfeder d_4				3,4	3,4	4,5	5,5	5,5	6,6	6,6	6,6	9
d_3				6	6	8	10	10	11	11	11	15
d. Halte- schrauben d_5/d_7				M 3	M 3	M 4	M 5	M 5	M 6	M 6	M 6	M 8
t_3				2,4	2,4	3,2	4,1	4,1	4,8	4,8	4,8	6
der Welle t_5				4	5	6	6	6	7	6	8	9
t_6				7	8	10	10	10	12	11	13	15
Stufung der Paßfederlängen:	6	8	10	12	14	16	18	20	22	25	28	32 36 40
	45	50	56	63	70	80	90	100	110	125	140	160 180 200
	220	250	280	320	360	400						

Flächenpressung p:

$$p = \frac{2 \cdot T}{d \cdot (h - t_1) \cdot l \cdot z \cdot \varphi} \leq p_{zul}$$

a) Wie hoch ist das übertragbare Drehmoment?

b) In einer anderen Anwendung haben Sie festgestellt, dass eine Passfederverbindung das vorhandene Moment **nicht** übertragen kann. Schlagen Sie mindestens 4 Abhilfemaßnahmen vor.

1.	
2.	
3.	
4.	

Name:	Matr.-Nr.:

Aufgabe E WN 3 (Welle-Nabe-Verbindung)

Nennen Sie mindestens 4 Vorteile von kraftschlüssigen im Gegensatz zu formschlüssigen Welle-Nabe-Verbindungen.

1.	
2.	
3.	
4.	